Prénom : ……. Date : …….

GÉOMÉTRIE

Reproduction de figure : l'hexagone (01)

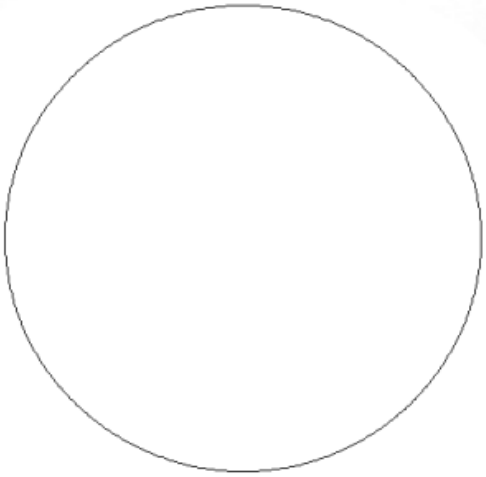

- **Suis le programme de construction et reproduis cet hexagone :**

1.

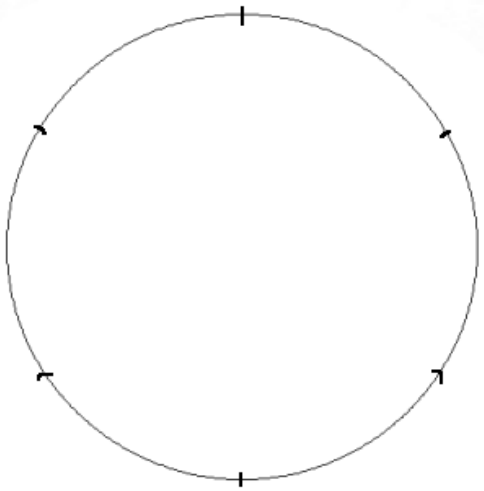

/ Trace un cercle de centre O et de rayon 9 cm.

2.

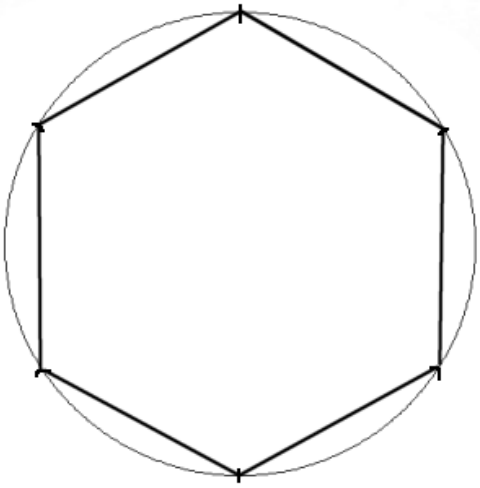

/ Reporte avec le compas la longueur du rayon sur le cercle afin de déterminer 6 points.

3.

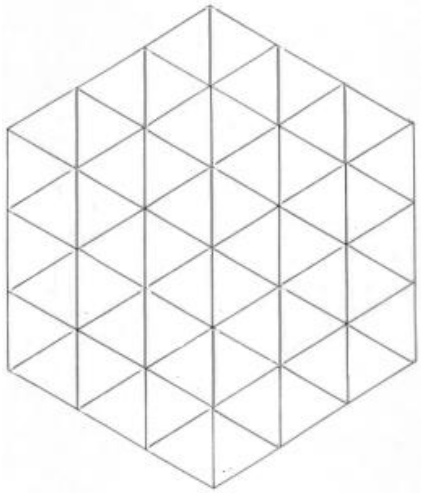

/ Trace l'hexagone inscrit dans le cercle.

4.

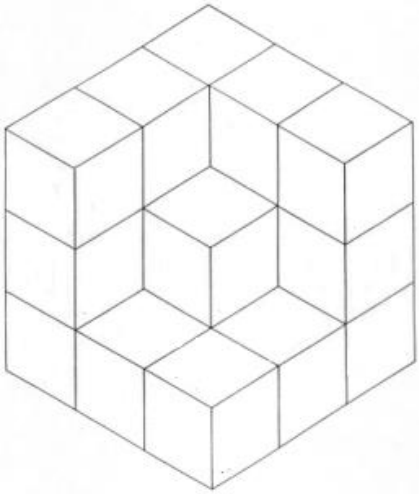

/ Partage les six côtés des hexagones en 3 et relie les points opposés 2 à 2.

5.

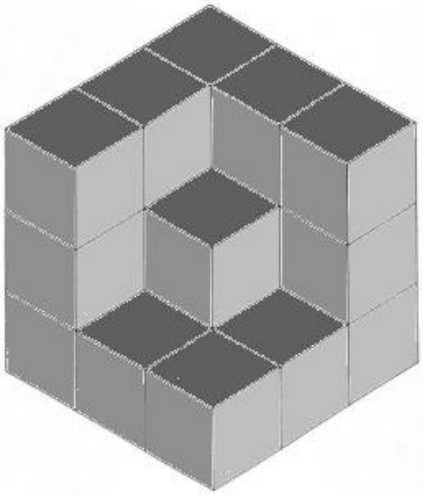

/ Gomme les segments inutiles.

6./ Colorie.