Prénom : ..... Date : .....

Bilan intermédiaire 4e période

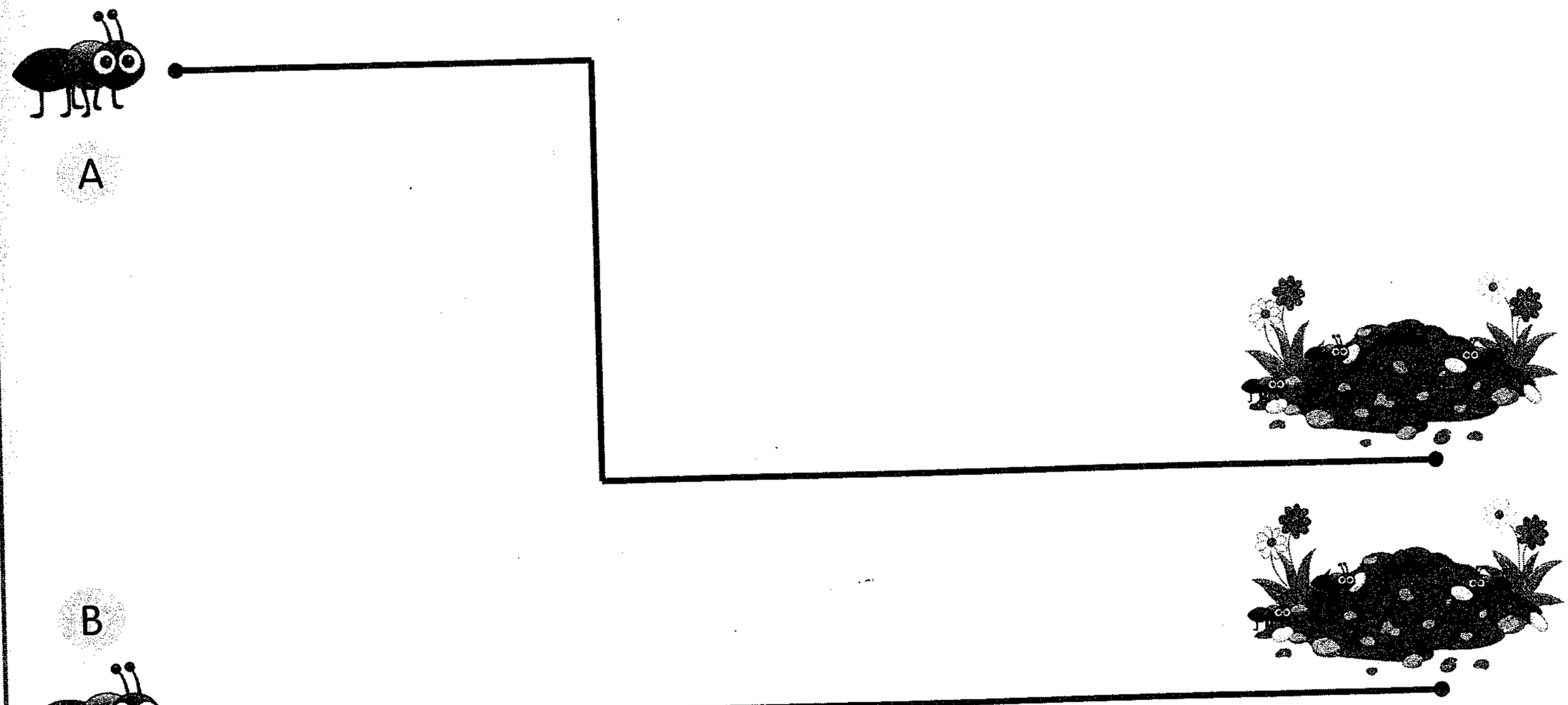

A Avec ta règle graduée en allumettes, **mesure** la longueur du chemin effectué par chaque fourmi et **complète** les phrases.

La fourmi A a parcouru un chemin long comme ..... allumettes.

La fourmi B a parcouru un chemin long comme ..... allumettes.

B **Vérifie** et **complète** l'égalité.

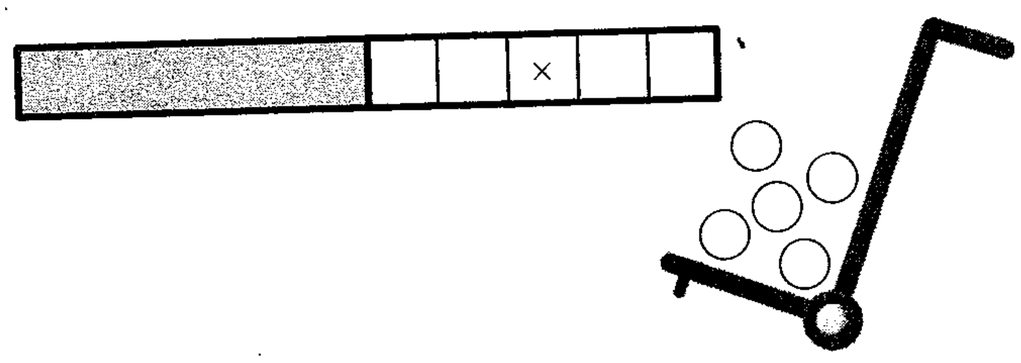

Picbille calcule 5 + 5.

5 + 5 = ...

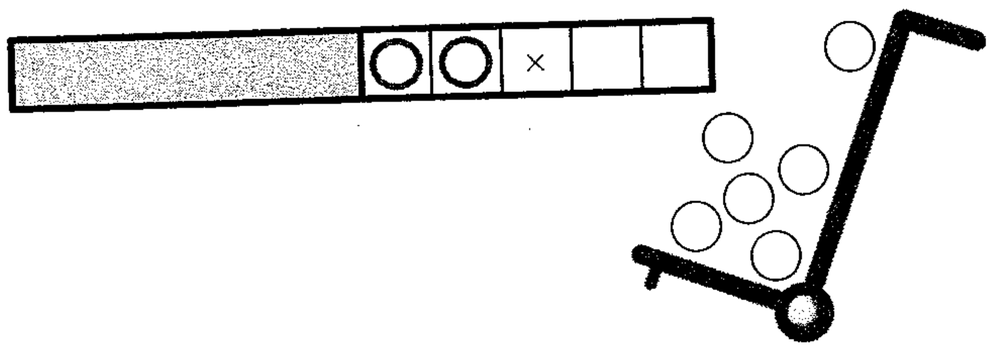

Picbille calcule 7 + 6.

7 + 6 = ...

C **Complète** ces lignes comme dans l'exemple.

25	vingt-cinq	10 + 10 + 5
	.....	10 + 10 + 10 + 10 + 4
56	.....	.....

© J'apprends les maths CP, Éditions Retz, 2017