Mesure CM1 Prénom : …… Date : ……

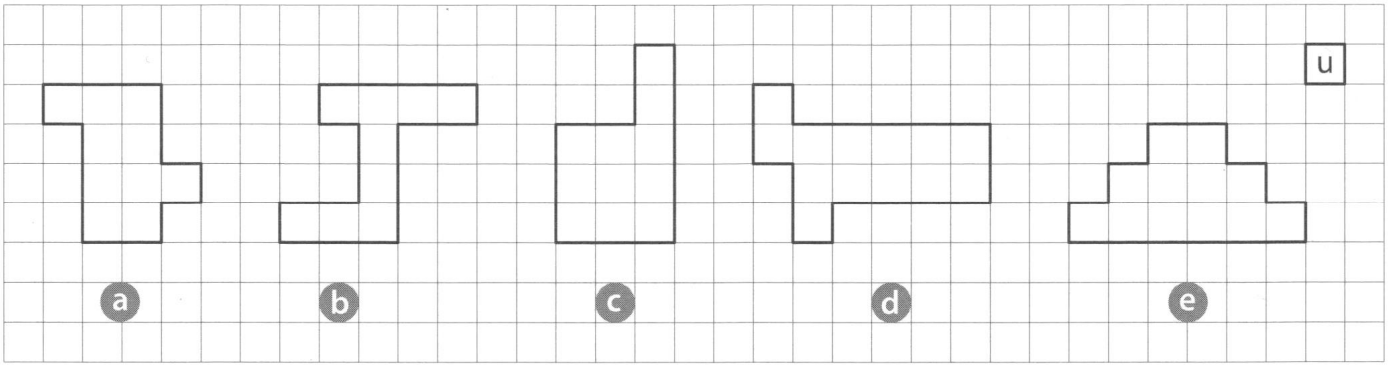

Calcule l'aire de chacune des figures ci-dessous puis range-les dans l'ordre croissant. ***L'unité d'aire est le carreau, noté u.***

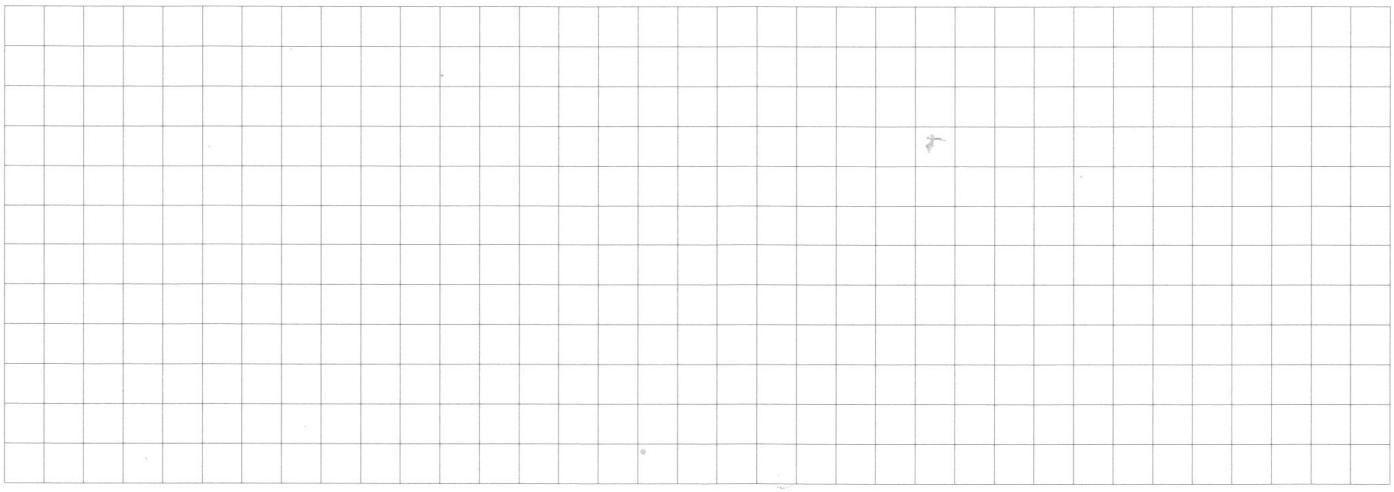

Sur le quadrillage suivant, trace un carré de 4 cm de côté, puis un rectangle de 8 cm de longueur et de 2 cm de largeur.

Mesure leur aire en utilisant le cm² comme unité d'aire.
Que constates-tu ?

……

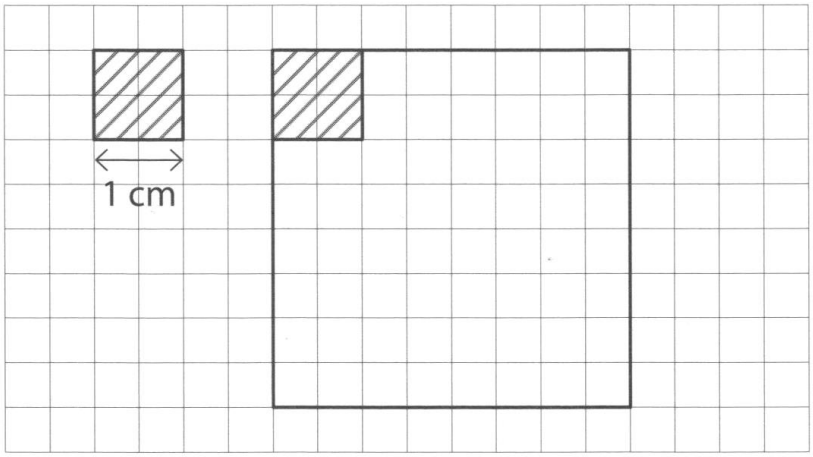

Mesure l'aire du carré suivant, en utilisant comme unité l'aire d'un carré de 1 cm de côté, soit 1 cm².

……

……

……

……